Nombres et quantités : de 0 à 90

1 Relie les nombres à leur place sur la droite graduée

48 68 64 89 86

50 60 70 80 90

2

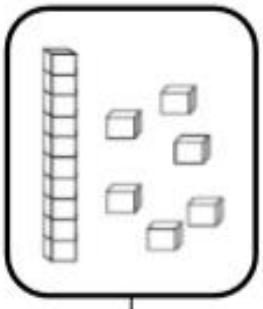

Dessine le nombre en barres

16 86 77 81

Nombres et quantités : de 0 à 90

1

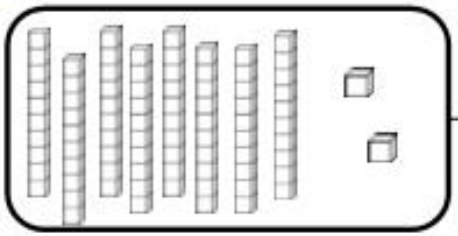

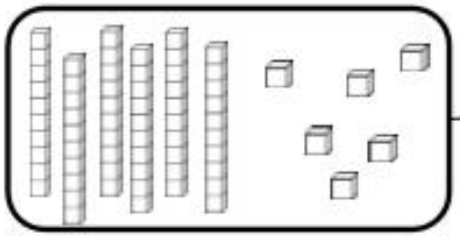

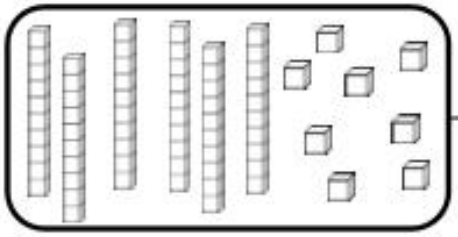

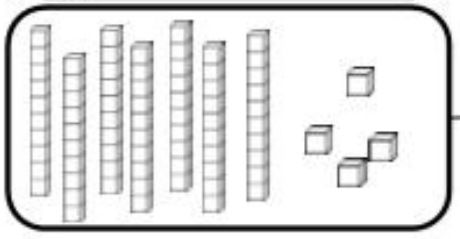

Complète avec le bon nombre :

2

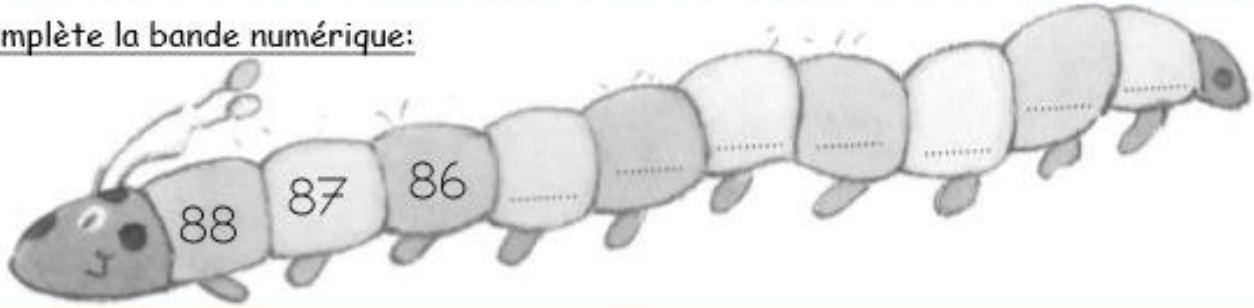

Complète la bande numérique:

Nombres et quantités: de 0 à 90

1 Aide-toi des étiquettes pour écrire les nombres

89	
64	
82	

quatre

neuf

deux

vingt

soixante

2

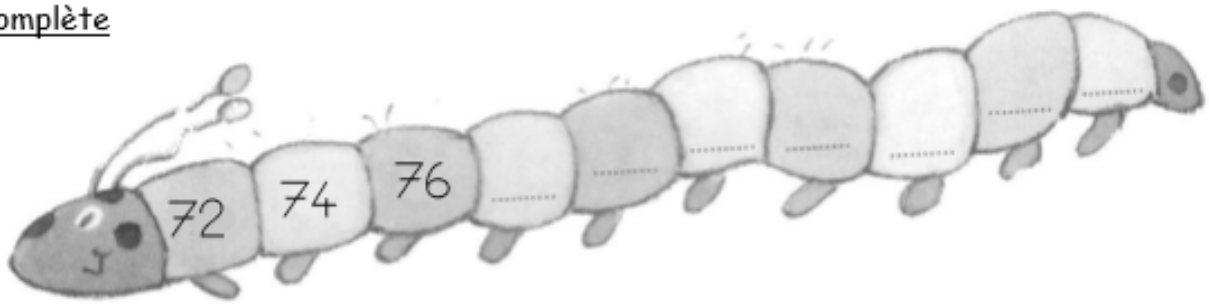

Complète

Nombres et quantités: de 0 à 90

1

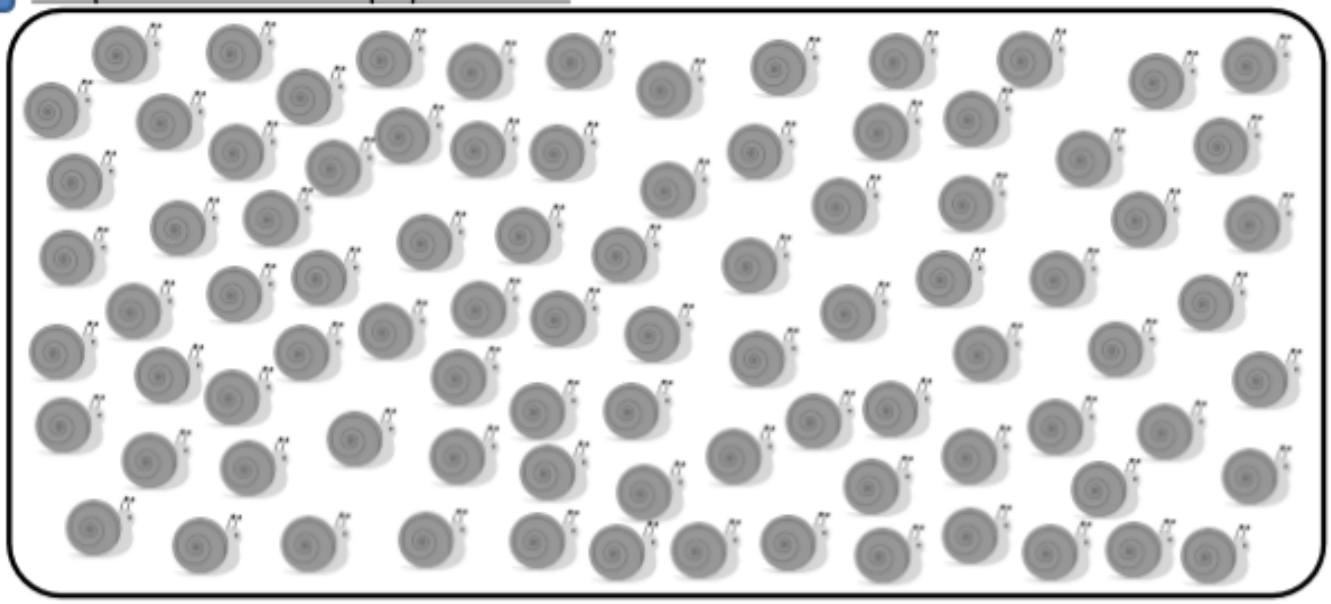

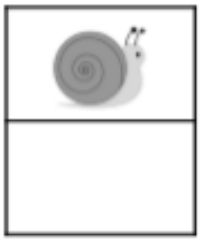

Compte en faisant des paquets de 10